# １つの図形はどれ［６］

同じ図形のペアを消していくと残る図形はどれですか。
その図形をぬってください。
できるかぎり素早く解いてください。

例題

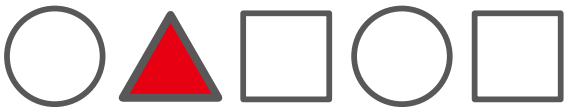

ペアを消すと△が
残るので、△をぬります。

1

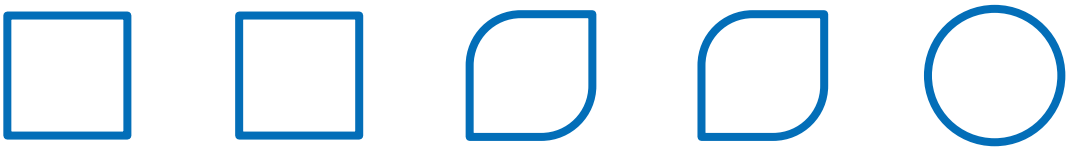

2

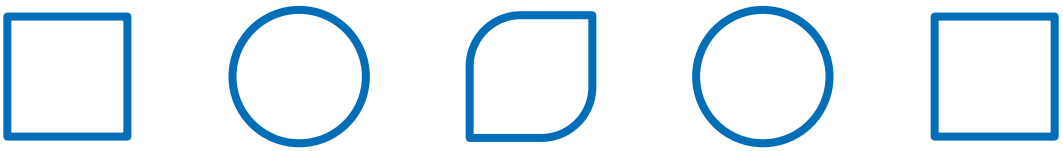

3

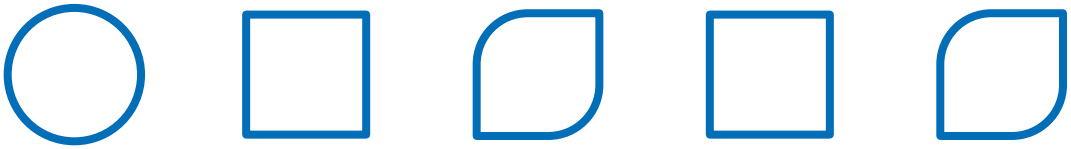

4

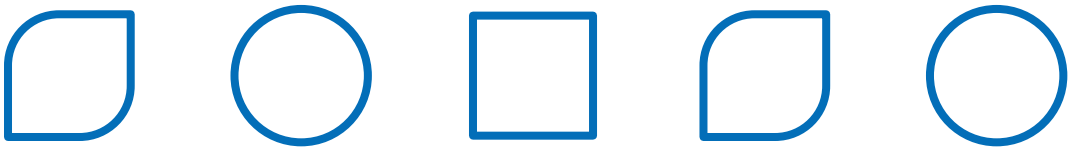

5

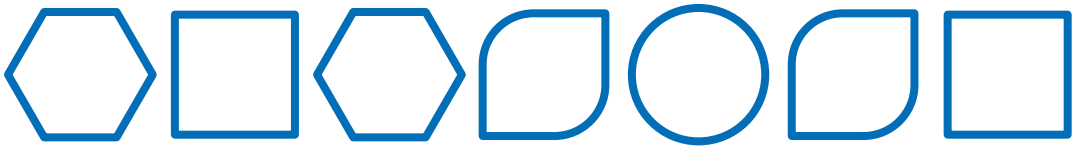

6

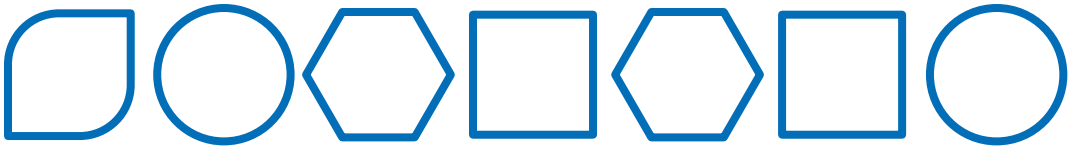